34.

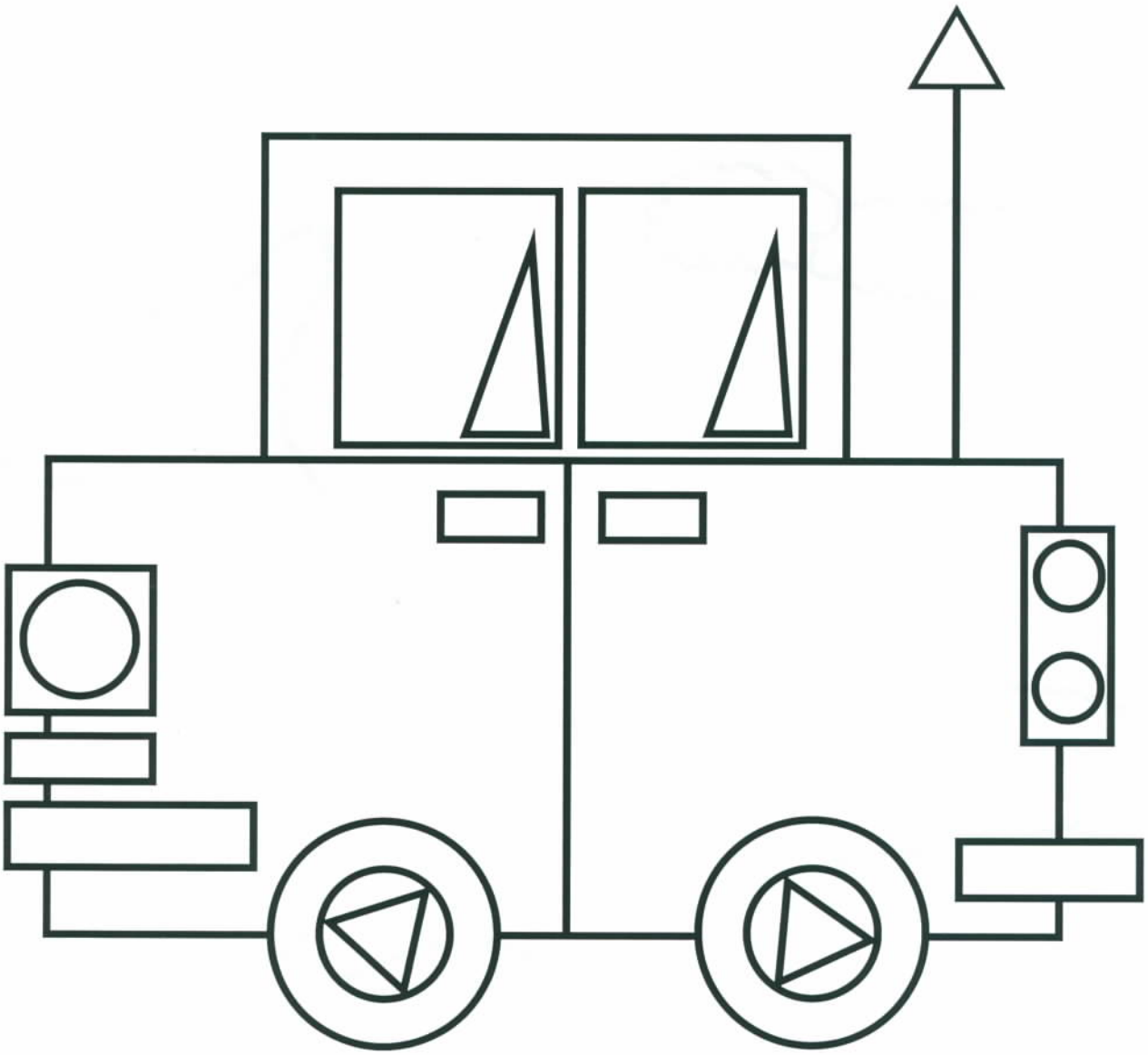

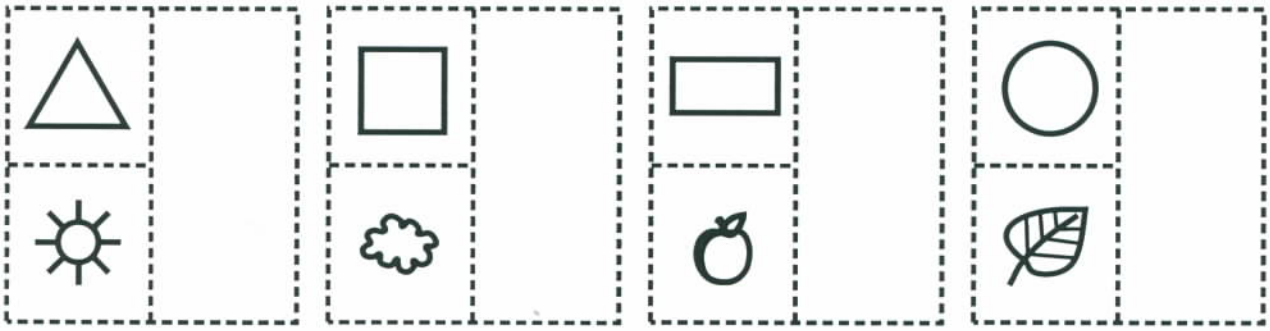

Kolik tvarů?

5+	BIO	PSY		

Spočítej z kolika tvarů je složeno auto, a počet zapiš číslicí nebo nakresli do okénka puntíky. Auto vymaluj dle návodu.

žlutá modrá červená zelená

© INFRA, s. r. o., KAFOMETÍK pro mateřské školy – CESTOVÁNÍ, Stařeč 2014, www.infracz.cz